2-

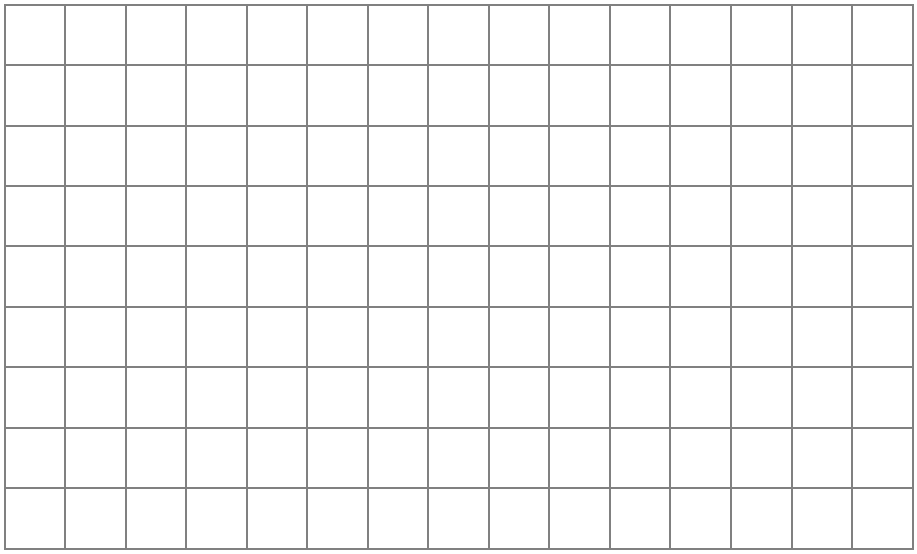

1 網格上的長方形

網格上有兩個塗上顏色的長方形。

試移動紅點以改變長方形的大小，從而令長方形 A 的周界是長方形 B 的周界的兩倍。

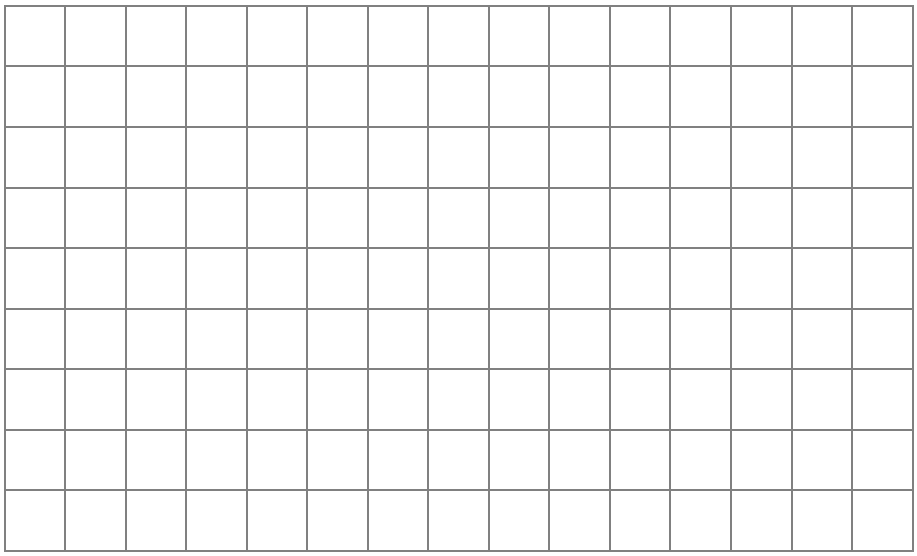

挑戰題

找出其他的可能性。

我的發現：

請選一幀相片做雲端記錄。