沙田崇真學校

2019-2020 年度 四年級 圖形拼砌

姓名：_____(　　)　　班別：_____　　日期：_____

(一) 這是兩個等腰直角三角形拼砌出來的拼邊圖形:

從一個等腰直角三角形開始	加入等腰直角三角形	拼邊圖形的名稱
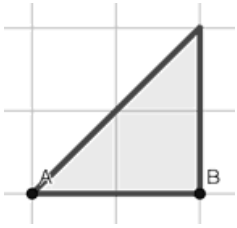	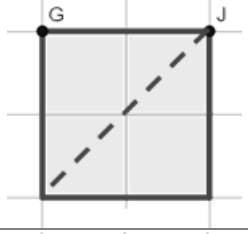	
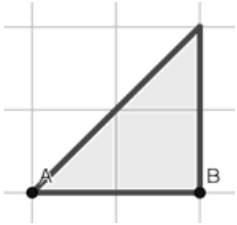	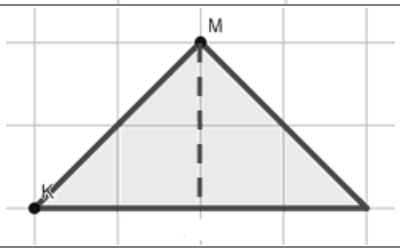	
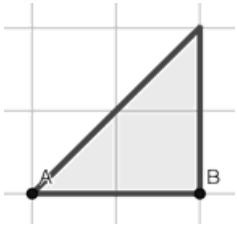		

(二) 這是三個等腰直角三角形拼砌出來的拼邊圖形:

從兩個等腰直角三角形開始	加入等腰直角三角形	拼邊圖形的名稱
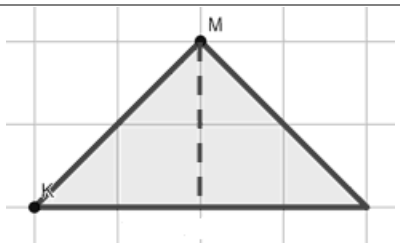		
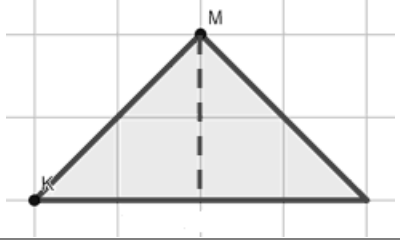		

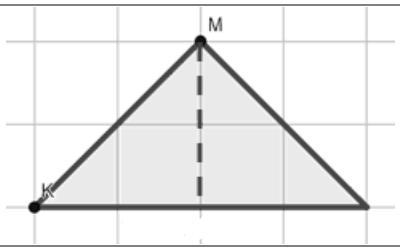 M K		

沙田崇真學校

2019-2020 年度 四年級 圖形拼砌

姓名：_____(　　)　　班別：_____　　日期：_____

(三) 挑戰題：試記錄四個 _____形的拼邊圖形。

Pattern Shapes (MLC)